ARBETSBLAD 71

Koordinatsystemet

1

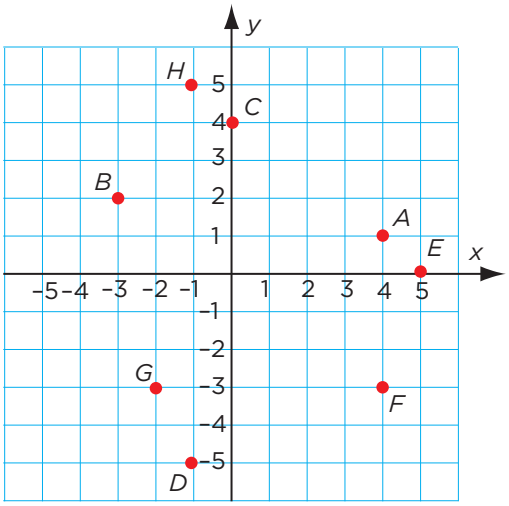

Vilka koordinater har punkterna?

A: _____ *B*: _____

C: _____ *D*: _____

E: _____ *F*: _____

G: _____ *H*: _____

2

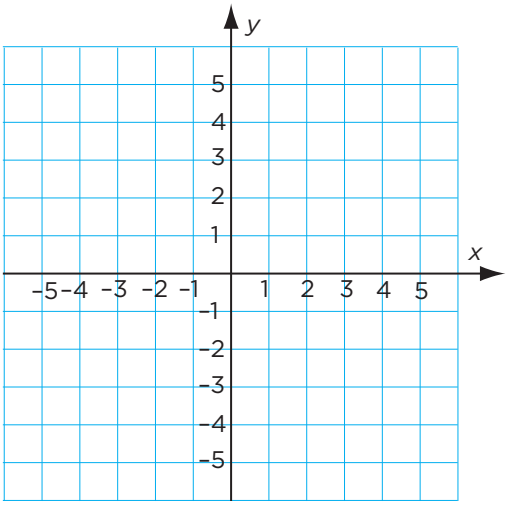

Pricka in följande punkter i koordinatsystemet.

A: (5, 2) *B*: (3, –2)

C: (–1, 4) *D*: (–3, 0)

E: (–1, –4) *F*: (1, 3)

G: (–5, –1) *H*: (0, –3)

3

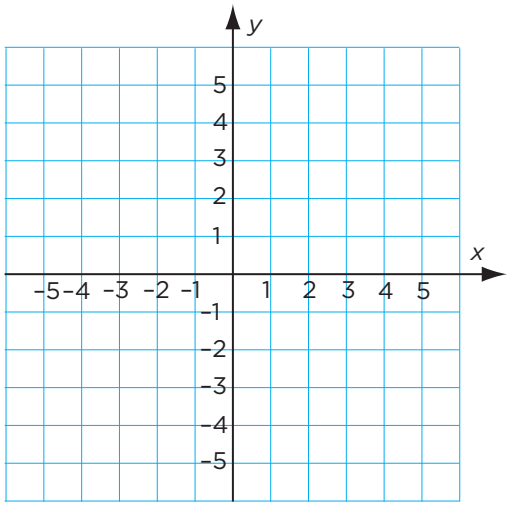

Tre av hörnen i en kvadrat finns i punkterna (3, 1), (–2, 4) och (–5, –1).

a) Rita in kvadraten i koordinatsystemet.

b) Vilka koordinater har den punkt där det fjärde hörnet ligger? _____

ARBETSBLAD 71 – FACIT

Koordinatsystemet

1 *A*: (4, 1)
B: (–3, 2)
C: (0, 4)
D: (–1, –5)
E: (5, 0)
F: (4, –3)
G: (–2, –3)
H: (–1, 5)

2

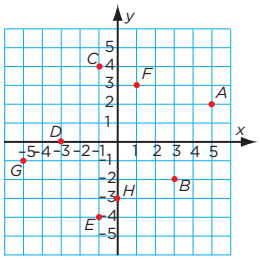

3 a)

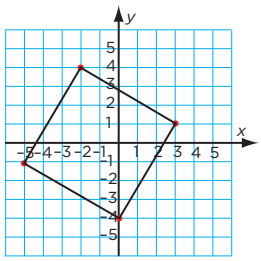

b) (0, –4)